ΔΗΜΟΤΙΚΟ ΣΧΟΛΕΙΟ ……

Όνομα: _____ Τάξη: _____

Αριθμοί 1- 5

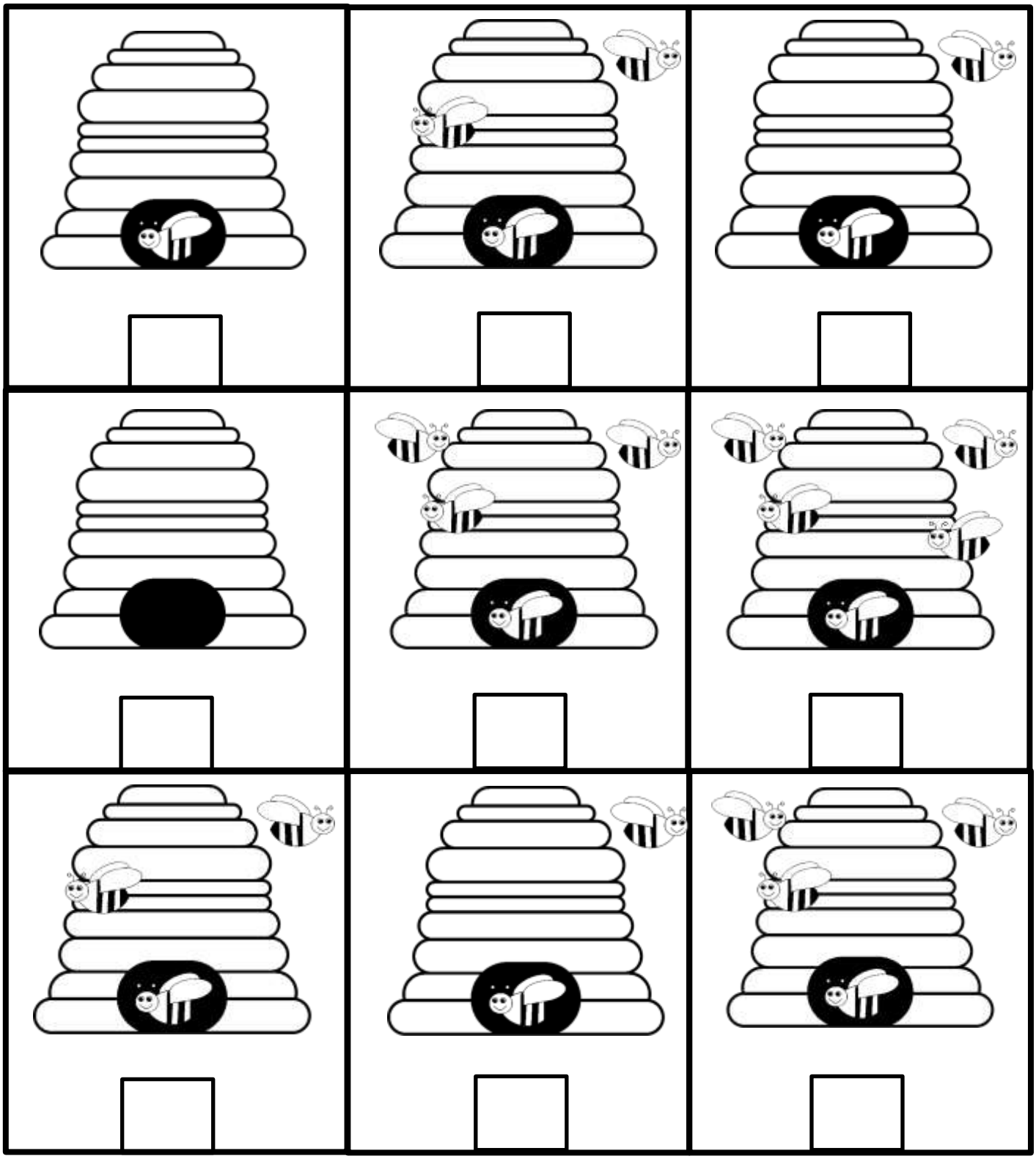

Πόσες μελισσούλες υπάρχουν σε κάθε φωλιά;